Compétence(s) : numérotation/nombres ordinaux

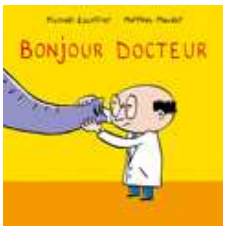

Consigne(s) : à la fin de chaque ligne écris le numéro d'ordre du mouton dans la file d'attente

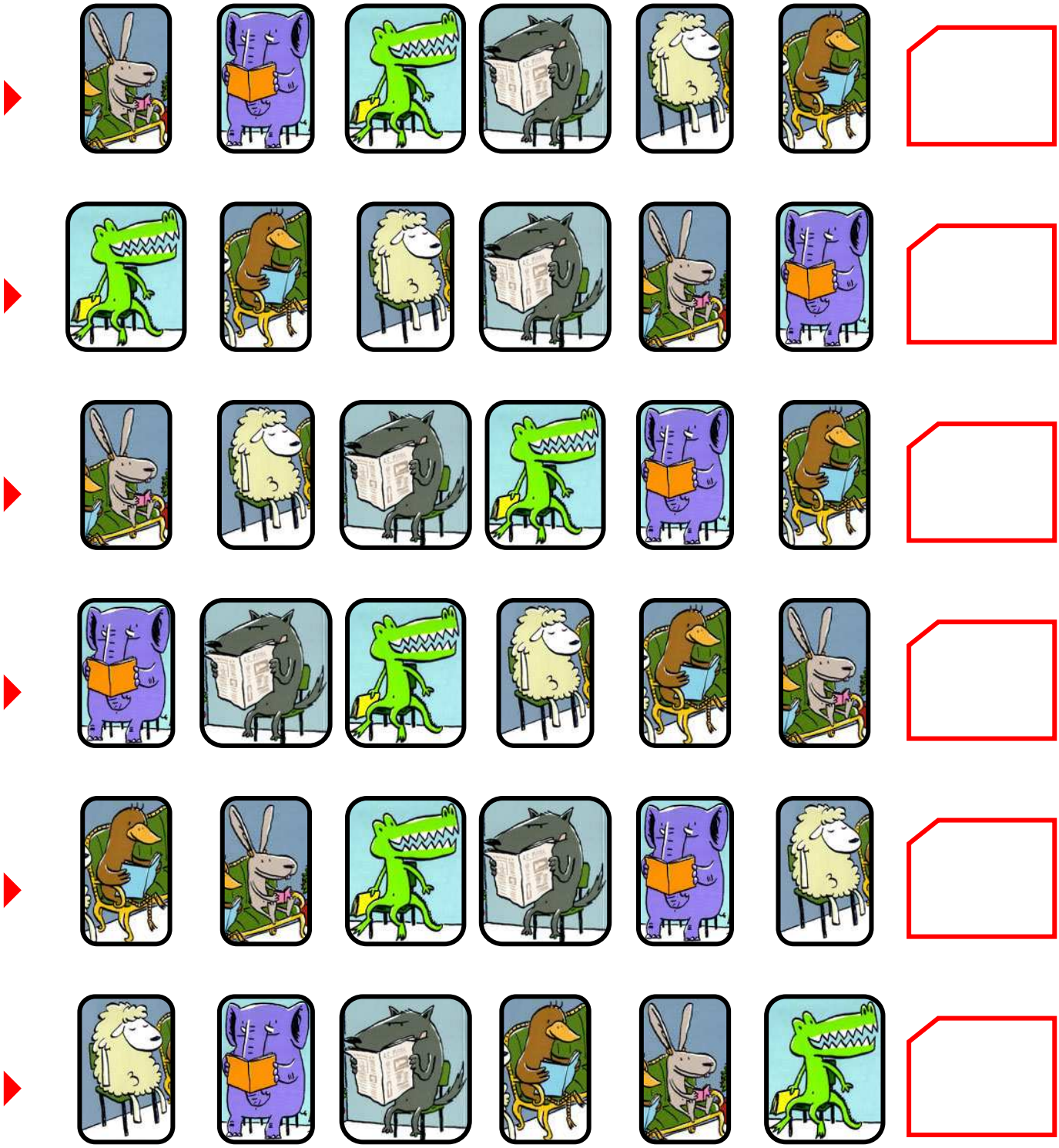

Quelle place a le mouton dans chaque file d'attente?

1er	2ème	3ème	4ème	5ème	6ème