MS Numération

_____

NI VU NI CONNU

Consigne : Compte les points sur chaque champignon et colle le nombre correspondant.

	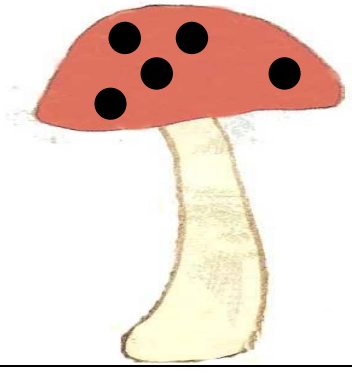		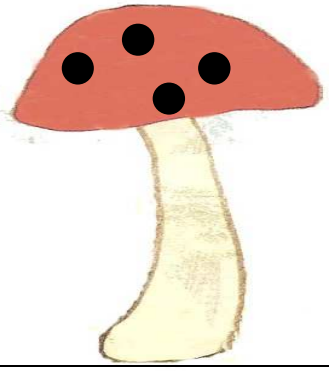
	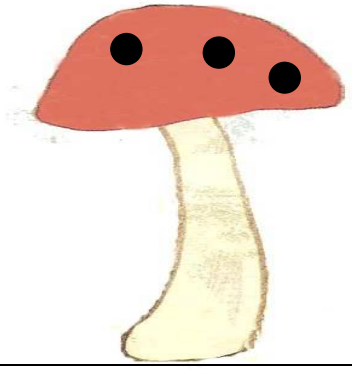		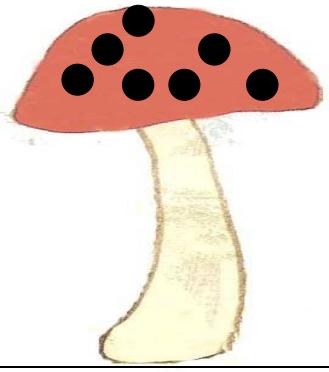
	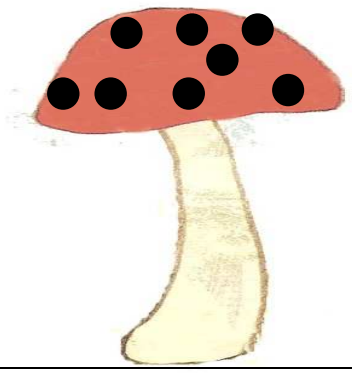		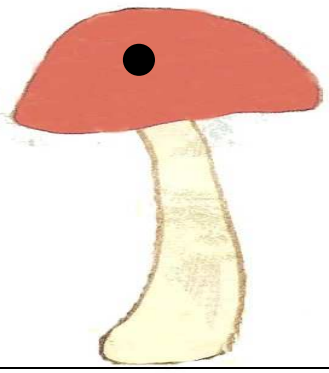
	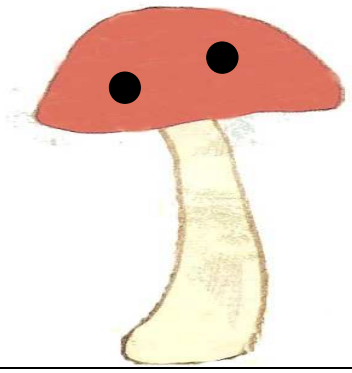		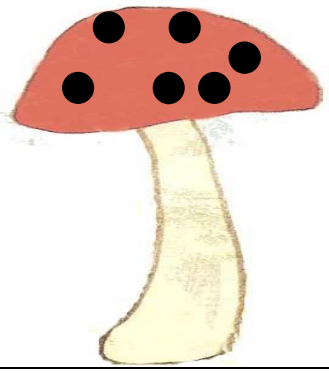

1	2	3	4
5	6	7	8