Ton prénom :	La date :

NUMERATION :

Objectifs : Savoir écrire la file numérique en sur comptage

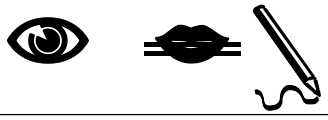

Consigne : Combien chaque pirate a t'il amassé de coffres ? pour le savoir continue la file numérique

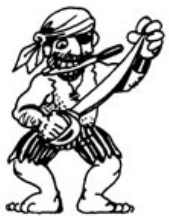	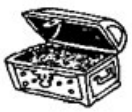 3	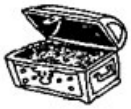	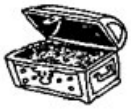	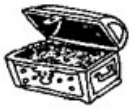	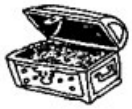	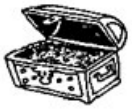	
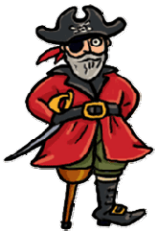	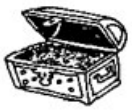 10	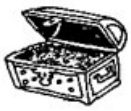	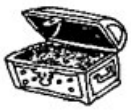	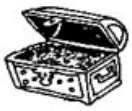	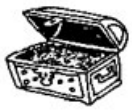	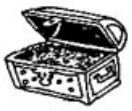	
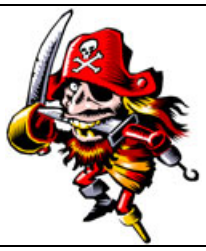	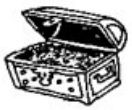 14	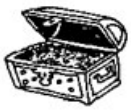	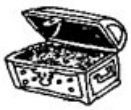	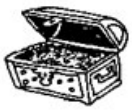	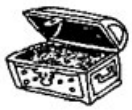	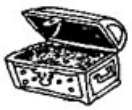	
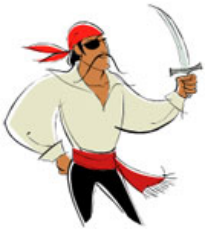	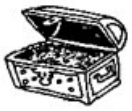 17	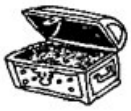	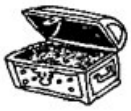	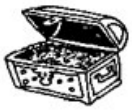	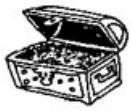	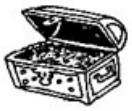	

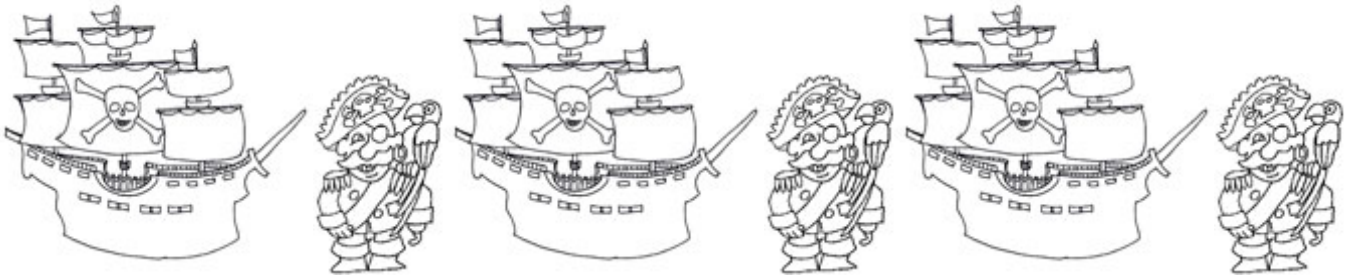