Exploitation de l'album « Théo et Isidore » d'Emilie Vanvolsem

Activité mathématique : composition du nombre

Théo et Isidore préparent des omelettes aux champignons. Chaque omelette doit contenir 5 champignons.

5

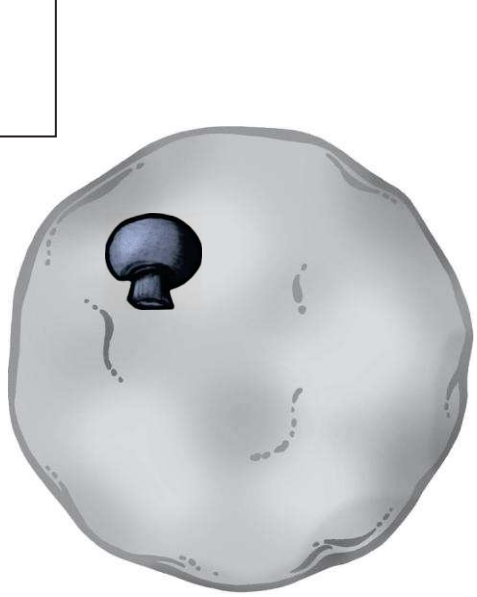

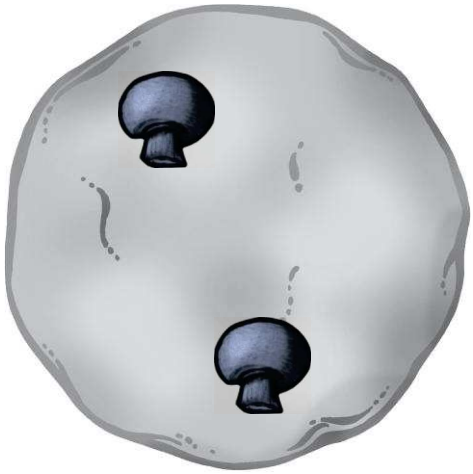

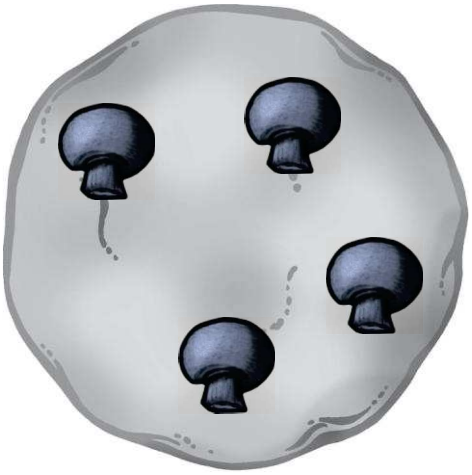

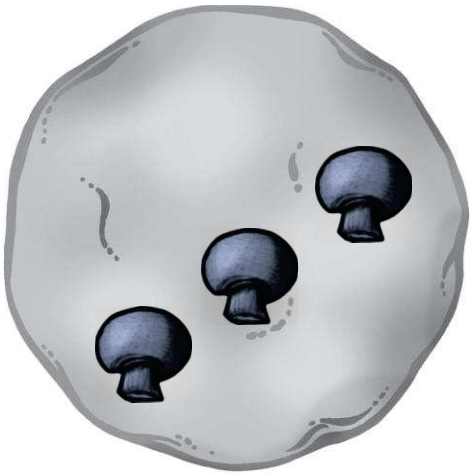

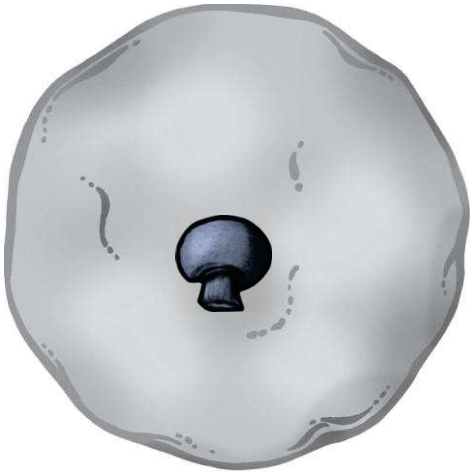

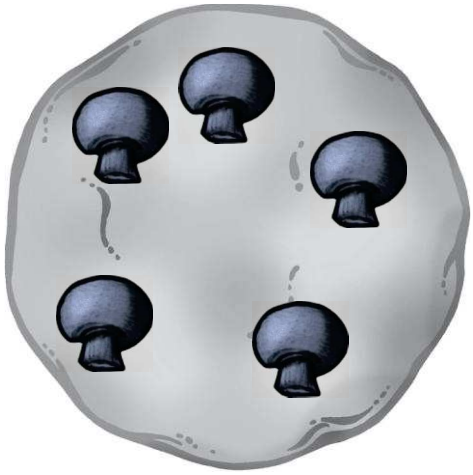

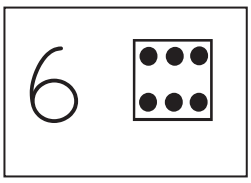

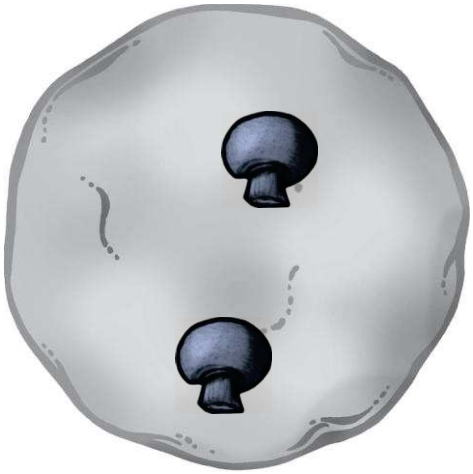

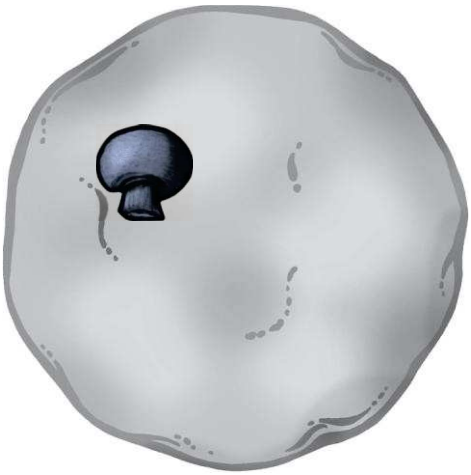

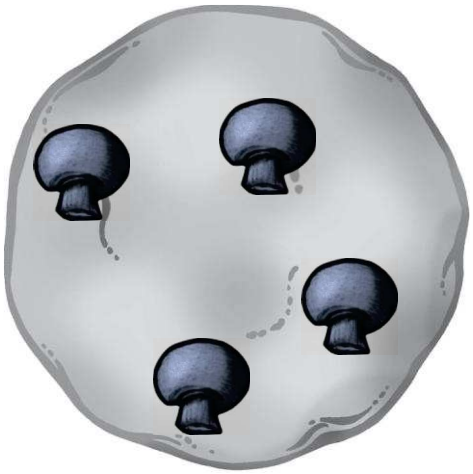

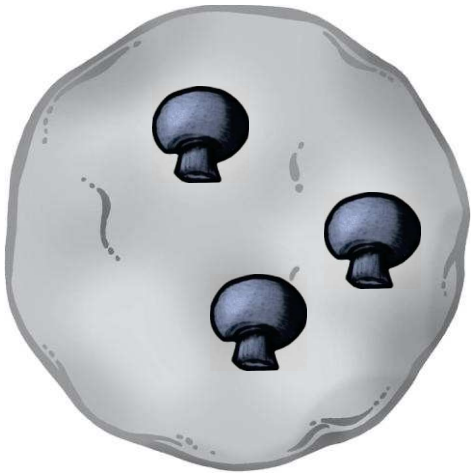

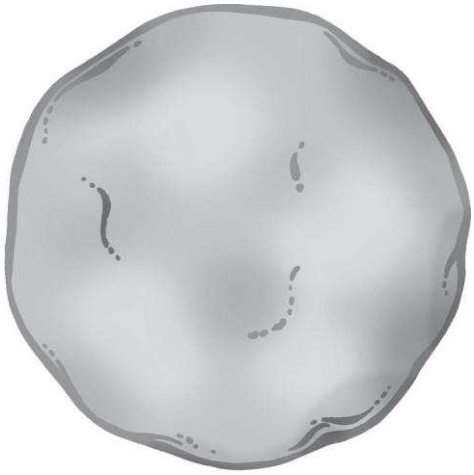

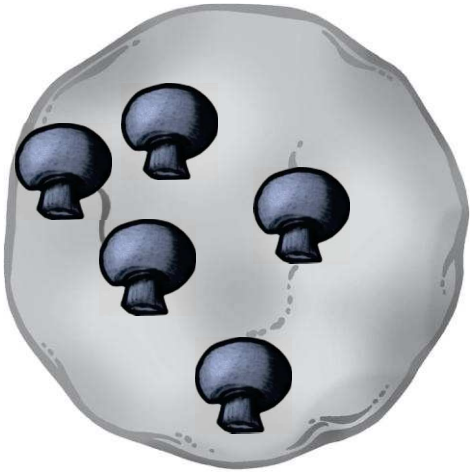

Exploitation de l'album « Théo et Isidore » d'Emilie Vanvolsem

Activité mathématique : composition du nombre

Théo et Isidore préparent des omelettes aux champignons. Chaque omelette doit contenir 6 champignons.

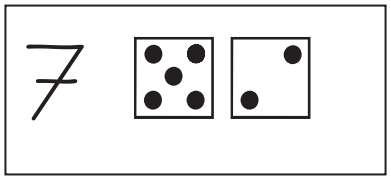

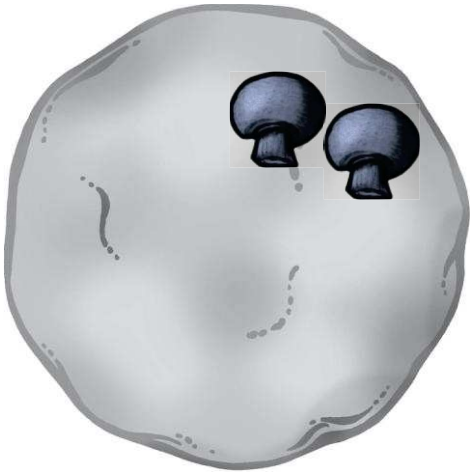

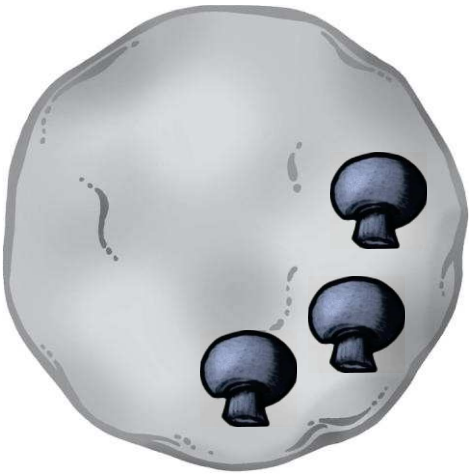

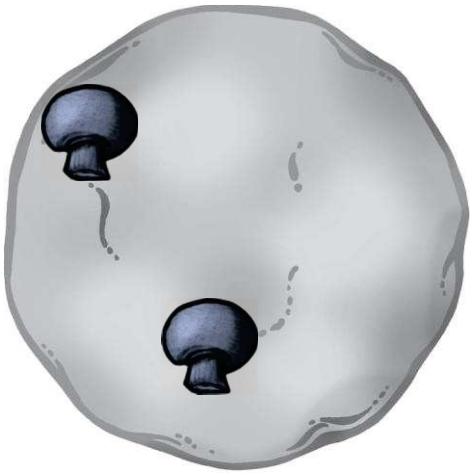

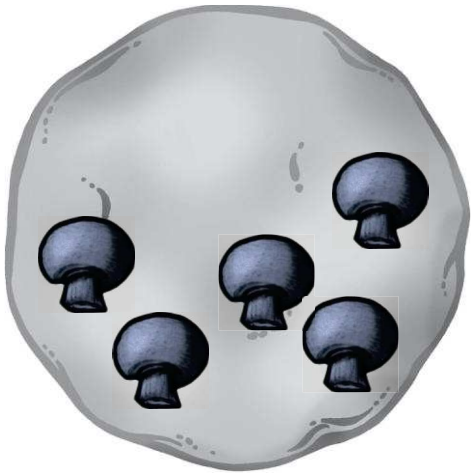

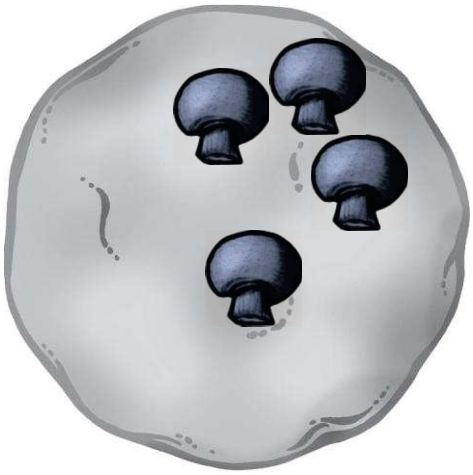

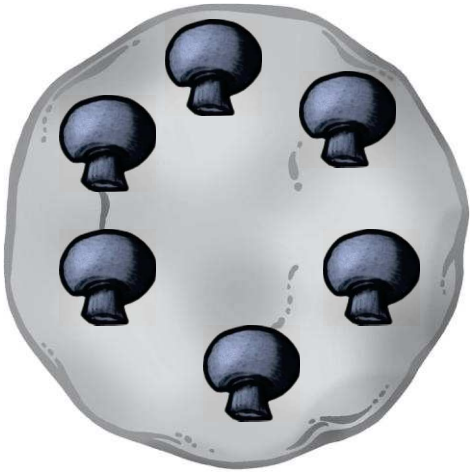

Exploitation de l'album « Théo et Isidore » d'Emilie Vanvolsem

Activité mathématique : composition du nombre

Théo et Isidore préparent des omelettes aux champignons. Chaque omelette doit contenir 7 champignons.

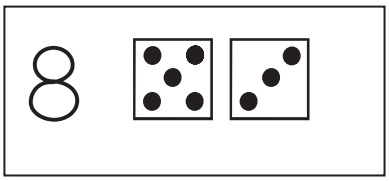

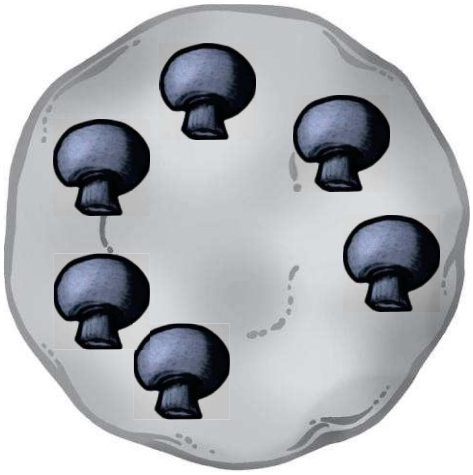

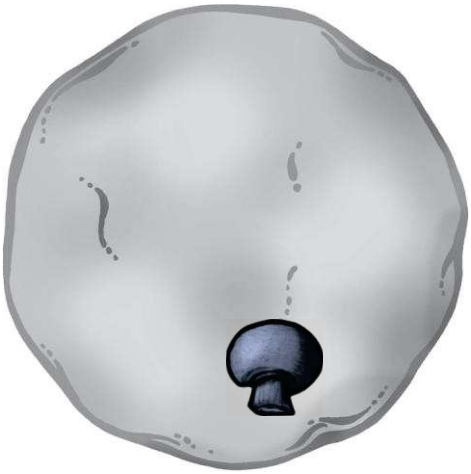

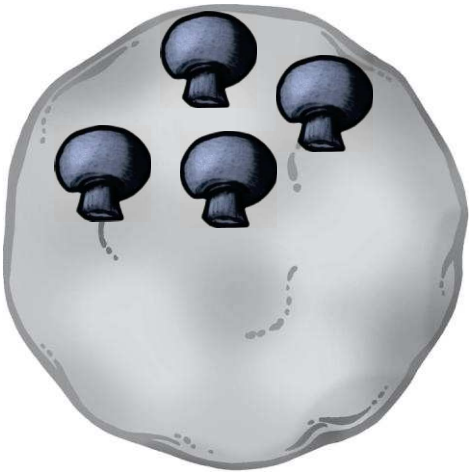

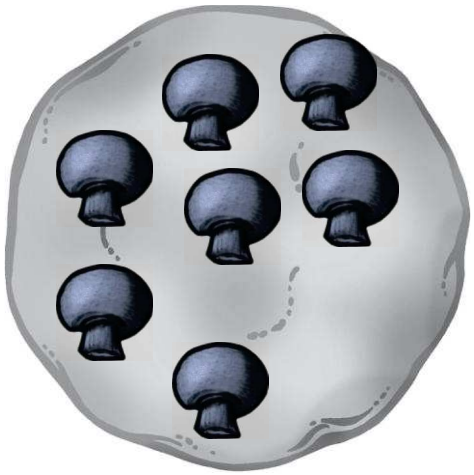

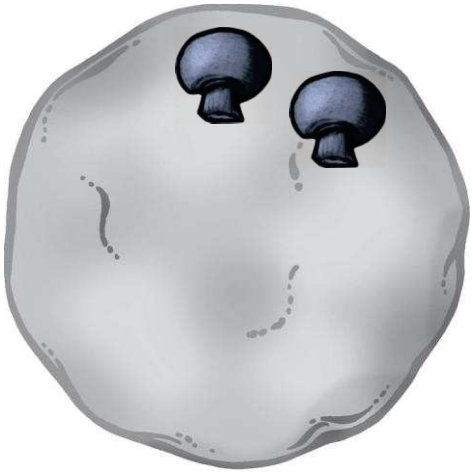

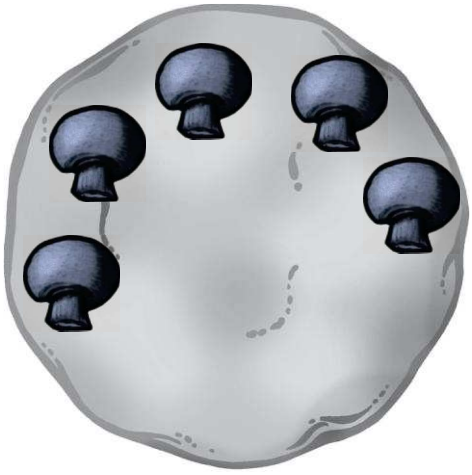

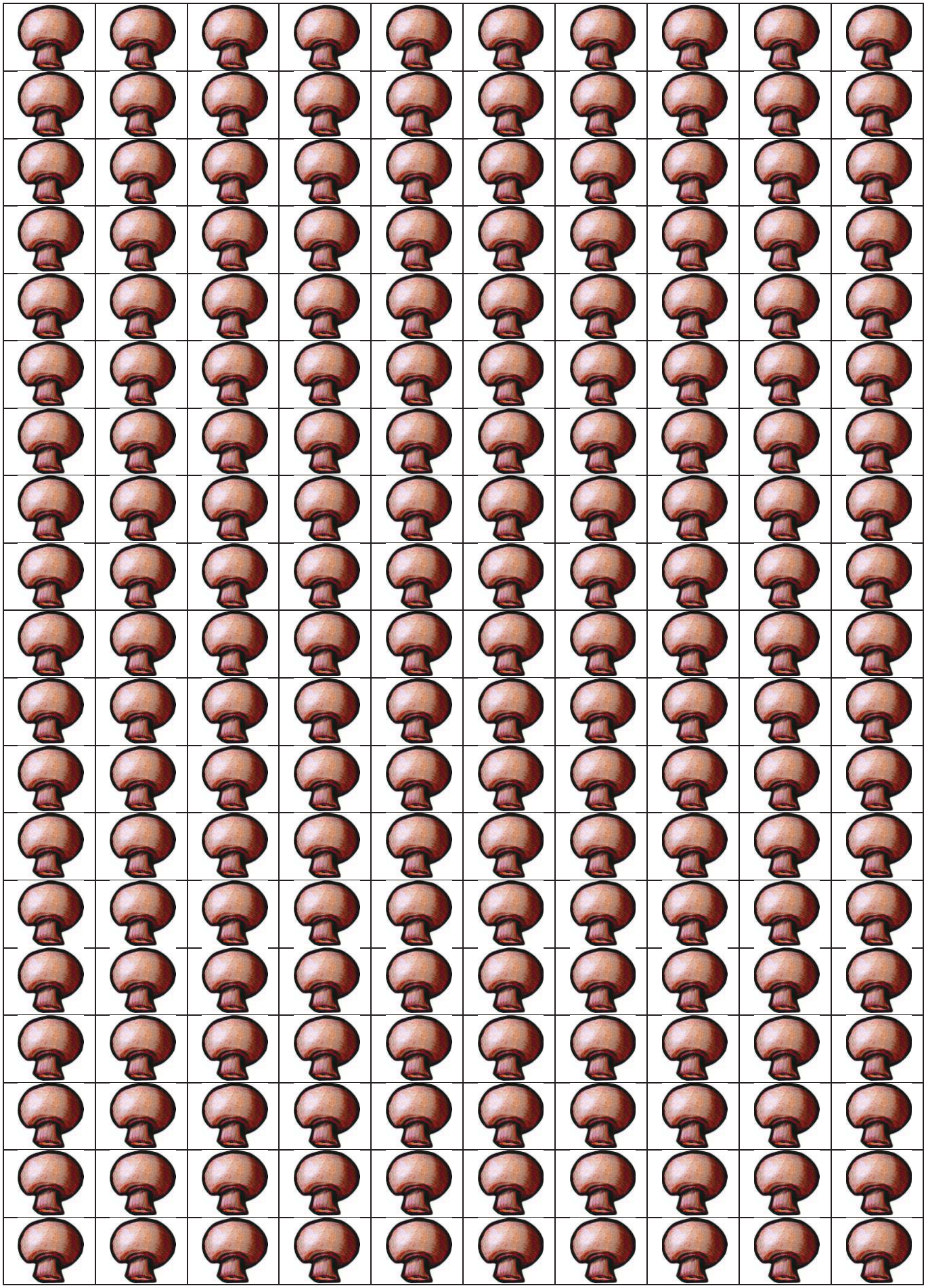

<u>Exploitation de l'album « Théo et Isidore » d'Emilie Vanvolsem</u>

Activité mathématique : composition du nombre

Théo et Isidore préparent des omelettes aux champignons. Chaque omelette doit contenir 8 champignons.